A KERTVÁROSI BOLYAI JÁNOS ÁLTALÁNOS ISKOLA MATEMATIKA LEVELEZŐS VERSENYE

2018/2019-es tanév 4. évfolyam

Döntő

Név: _____ **Iskola:** _____

1. feladat

Közeledik a farsang. Az iskola tanárai szöszmötölőt szerveznek, ahol lehet álarcot, szemüveget és egyszerű jelmezt készíteni papírból.

Szemüveget 62-en készítenek. Álarcot kétszer annyian, míg jelmezt háromszor annyian meg 25-en, mint szemüveget. Mindenki csak egyet és az iskola valamennyi tanulója készített valamit.

a. Hány álarc és jelmez készült a szöszmötölőn?
b. Mennyien járnak az iskolába?

(5 pont)

2. feladat

Lili szeret tornázni, legjobban a szalaggyakorlatokat kedveli. Elhatározta, hogy készít magának egy színeseset. Anyukája varródobozában talált kék, piros, sárga, zöld, rózsaszín és fehér szalagokat.

Hány cm-es szalagokat talált, ha a fehér 1 m-es volt és a következő összefüggéseket találta az egyes szalagok között?

(Kezdőbetűvel rövidítettük a színeket!)

F = K+S; 5 Z = F; 2 F = 2 Z +4 K; 2 P = S – K; 2R = K+ Z

(9 pont)

3. feladat

Tegyél zárójelet (zárójeleket) az alábbi számfeladatba úgy, hogy az eredmény minden esetben más legyen!

$$\mathbf{6260 - 25 \cdot 8 - 832 : 4 = x}$$

Négy megoldást keress!

(10 pont)

4. feladat

Állítsd növekvő sorrendbe a következő mértékeket! Indokolj!

130 cm; 152 mm; 1m 5 cm; 13 dm; 5 dm 81 cm; 1302 mm;

1m 3 mm; 1m 13 cm,

A növekvő sorrend:

_____

(8 pont)

5.

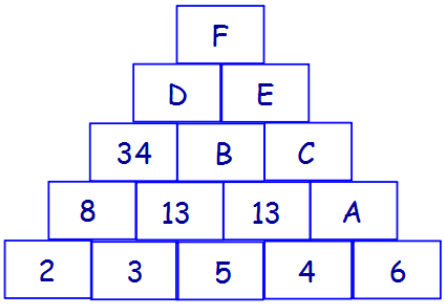

feladat

Milyen számok kerülnek a számpiramisban a betűk helyére?
Írd a betűk melletti vonalra!

Szabály: _____

_____

A = _____ B = _____ C = _____ D = _____

E = _____ F = _____

(8 pont)

Sikeres versenyzést kívánunk:
a matematika munkaközösség tagjai

Tatabánya, 2019.01.31.